ЗАВДАННЯ

І (дистанційного) етапу Всеукраїнської олімпіади Національного університету харчових технологій з ГЕОГРАФІЇ

Оцінювання:

відкриті запитання – *оцінюються в 10 балів кожне; разом –* ***20 балів;***
тестові завдання *– (може бути тільки одна правильна відповідь на кожне завдання, яка оцінюється у 5 балів) максимальна кількість балів* ***– 60 балів;***
практичне завдання *– оцінюється в* ***20 балів.***
Всього за олімпіаду – 100 балів.

Відкриті запитання:

1. Розкрийте суть поняття «масштаб». Які види масштабу існують?
2. Розкрийте суть поняття «геополітичне положення».

Тестові завдання *(може бути тільки одна правильна відповідь)*:

1.

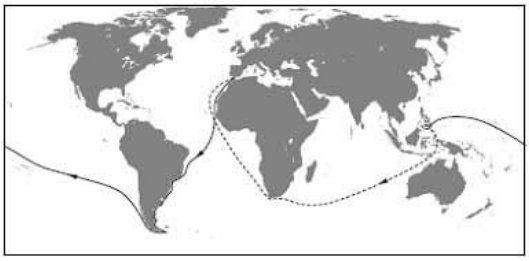

На рисунку позначено шлях експедиції, яку очолював

А Христофор Колумб;
Б Фернандо Маґеллан;
В Вітус Беринг;
Г Васко да Гама.

2. Чому в тропічних широтах солоність поверхневих вод Світового океану вища, ніж в екваторіальних?

А У тропічних широтах випадає менше опадів, ніж в екваторіальних;
Б Тропічні водні маси мають нижчу температуру, ніж екваторіальні;
В Біля тропіків знаходяться гирла найповноводніших річок світу;
Г У тропічних водах бідніший органічний світ, ніж в екваторіальних.

3. Яка річка протікає територією десяти країн Європи, а на її берегах розташовані чотири столиці?
А Волга;
Б Дніпро;
В Дунай;
Г Рейн.

4. Україна є членом
А Європейського Союзу (ЄС);
Б Організації Об'єднаних Націй (ООН);
В Організації Північноатлантичного договору (НАТО);
Г Організації країн-експортерів нафти (ОПЕК).

5.

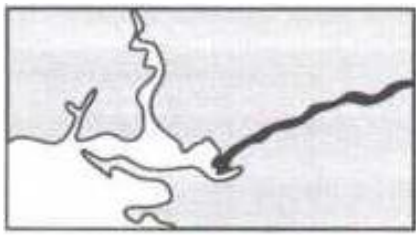

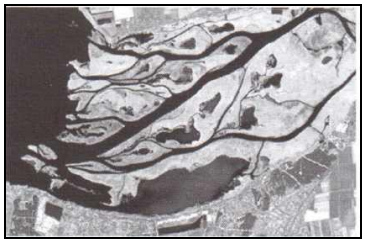

Розгляньте зображення гирла Дніпра на фрагменті карти й на космічному знімку. Збільшення масштабу і деталізація зображення показують, що

А русло звужується, утворюючи каньйон;
Б у руслі є пороги й високі водоспади;
В русло ділиться на рукави, формуючи дельту;
Г русло міліє, вода випаровується, не потрапляючи в море.

6. Туристичний маршрут «Диканька - Опішня - Великі Сорочинці - Гоголеве — Миргород - Решетилівка» пролягає територією
А Полтавщини;
Б Львівщини;
В Закарпаття;
Г Тернопільщини.

7. Укажіть характерну рису транспорту Африки.
А Більшість зовнішніх перевезень здійснює морський транспорт;
Б функціонує розгалужена мережа магістральних трубопроводів на всій території континенту;
В основні вантажопотоки забезпечують трансконтинентальні залізниці;
Г найбільша щільність мережі автомобільних шляхів - у центральній частині материка.

8. До 1869 року торгівля країн Європи з Китаєм та країнами, які розташовані на узбережжі Індійського океану, відбувалася переважно через Атлантичний океан навколо Африки. Яка географічна подія істотно зменшила значення цього шляху?

А прокладення Суецького каналу;
Б освоєння Північного морського шляху;
В розвиток річкового судноплавства по Нілу;
Г будівництво портів на узбережжі Чорного моря.

9.

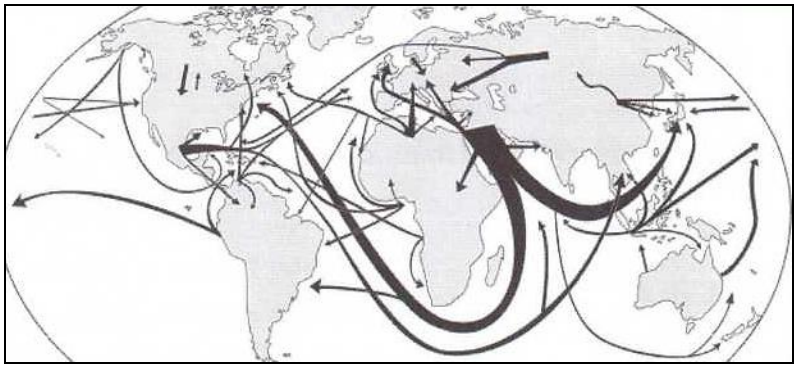

На карті позначено основні напрямки транспортування

А пиломатеріалів;
Б бавовни;
В мідної руди;
Г нафти.

10. У кожній країні існують свої критерії поділу поселень на міста й села, проте головною ознакою, що відрізняє міське поселення від сільського, є

А характер зайнятості населення;
Б щільність населення;
В площа поселення;
Г адміністративні функції поселення.

11. Планета Земля

А має форму геоїда із середнім радіусом приблизно 6,37 тис.км;
Б здійснює повний оберт навколо Сонця приблизно за 24 години;
В рухається навколо своєї осі зі швидкістю 90° за годину;
Г має віддалений на 100 тис. км природний супутник – Сонце.

12. Яке визначення ресурсозабезпеченості є правильним?

А Середній показник щорічного обсягу видобування мінеральних ресурсів;
Б Обсяг достовірних запасів даного виду ресурсів порівняно з прогнозованими;
В Зміна середньорічного темпу проведення геологорозвідувальних робіт;

Г Відношення між величиною запасів та обсягом використання даного ресурсу.

<u>Практичне завдання</u>

За місцевим часом у Миколаєві 12 год 06 хв. Котра година в даний момент за місцевим часом у Києві?

Увага! Відповідь треба надсилати у вигляді бланка відповідей.

Голова предметно-методичної комісії
Всеукраїнської олімпіади НУХТ з географії, доц. Ю.І. Сологуб