БЛАНК ВІДПОВІДЕЙ
першого (дистанційного) етапу Всеукраїнської олімпіади
Національного університету харчових технологій
з МАТЕМАТИКИ
2021

_____
(Прізвище, ім'я, по батькові учасника)

Завдання 1–3 мають по чотири варіанти відповіді (А–Г), з яких тільки ОДНА – ПРАВИЛЬНА. Завдання з вибором відповіді вважається виконаним правильно, якщо у полі «Відповідь» відповідного завдання записана тільки одна буква, якою позначена правильна відповідь. За кожну правильну відповідь на завдання 1–3 учасник отримує по 5 балів.

1. Обчислити значення функції $y(x)=\frac{3}{x}$ в точці $x=0{,}3$.

А) 1; Б) 0,1; В) 10; Г) 0,9.

Відповідь:_____

2. Розв'язати рівняння : $x+1=3x-5$.

А) 1,5; Б) –3; В) 3; Г) 1.

Відповідь:_____

3. Обчислити без калькулятора $\left(\frac{1}{2}\right)^{-2}-3{,}4$.

А) –7,4; Б) –0,4; В) 3; Г) 0,6.

Відповідь:_____

Завдання 4–10 повинні містити ПОВНЕ розв'язання задачі, яке підтверджує правильну відповідь. Завдання вважається розв'язаним і оцінюється вказаними для нього балами, якщо наведено повне правильне розв'язання, і записана правильна відповідь За кожне правильне розв'язання завдання 4–7 учасник отримує по 10 балів, за завдання 8–10 отримує по 15 балів.

4. Розв'язати нерівність $5^{3x-1}<125$. У відповіді вказати найбільше ціле x, що задовольняє нерівність.

Відповідь:_____

5. Знайдіть площу рівнобедреного трикутника, основа якого дорівнює 24 см, а бічна сторона дорівнює 13 см.

Відповідь:_____

БЛАНК ВІДПОВІДЕЙ
першого (дистанційного) етапу Всеукраїнської олімпіади
Національного університету харчових технологій
з МАТЕМАТИКИ
2021

_____
(Прізвище, ім'я, по батькові учасника)

6. Розв'язати рівняння $\sqrt{2x+3}=x$. У випадку, якщо рівняння має один корінь, то у відповіді вказати цей корінь. Якщо рівняння має декілька коренів, то у відповіді вказати їх суму.

Відповідь:_____

7. Обчислити значення $x+y$, якщо x і y є розв'язком системи

$$\begin{cases} x-y=6, \\ 3x+2y=-2. \end{cases}$$

Відповідь:_____

8. Спростити тригонометричний вираз $2\sin^2\alpha-2\cos^2\alpha+2\cos 2\alpha-3$.

Відповідь:_____

9. Розв'язати рівняння $\log_2(x^2-7x+4)=\log_2(x-3)$. У випадку, якщо рівняння має один корінь, то у відповіді вказати цей корінь. Якщо рівняння має декілька коренів, то у відповіді вказати їх суму.

Відповідь:_____

10. Знайти суму найменшого і найбільшого значень функції $y=x^4-2x^2+5$ на відрізку $[0;2]$.

Відповідь:_____

БЛАНК ВІДПОВІДЕЙ
першого (дистанційного) етапу Всеукраїнської олімпіади Національного університету харчових технологій з МАТЕМАТИКИ
2021

_____

(Прізвище, ім'я, по батькові учасника)

БЛАНК ВІДПОВІДЕЙ
першого (дистанційного) етапу Всеукраїнської олімпіади Національного університету харчових технологій з МАТЕМАТИКИ
2021

_____

(Прізвище, ім'я, по батькові учасника)

БЛАНК ВІДПОВІДЕЙ
першого (дистанційного) етапу Всеукраїнської олімпіади Національного університету харчових технологій з МАТЕМАТИКИ
2021

_____

(Прізвище, ім'я, по батькові учасника)

БЛАНК ВІДПОВІДЕЙ
першого (дистанційного) етапу Всеукраїнської олімпіади Національного університету харчових технологій з МАТЕМАТИКИ
2021

_____

(Прізвище, ім'я, по батькові учасника)

БЛАНК ВІДПОВІДЕЙ
першого (дистанційного) етапу Всеукраїнської олімпіади Національного університету харчових технологій з МАТЕМАТИКИ
2021

_____

(Прізвище, ім'я, по батькові учасника)